Colegio Sta. María de la Florida

NT2

Pensamiento Matemático.

Nombre:	

Curso:		Fecha:	

1.-

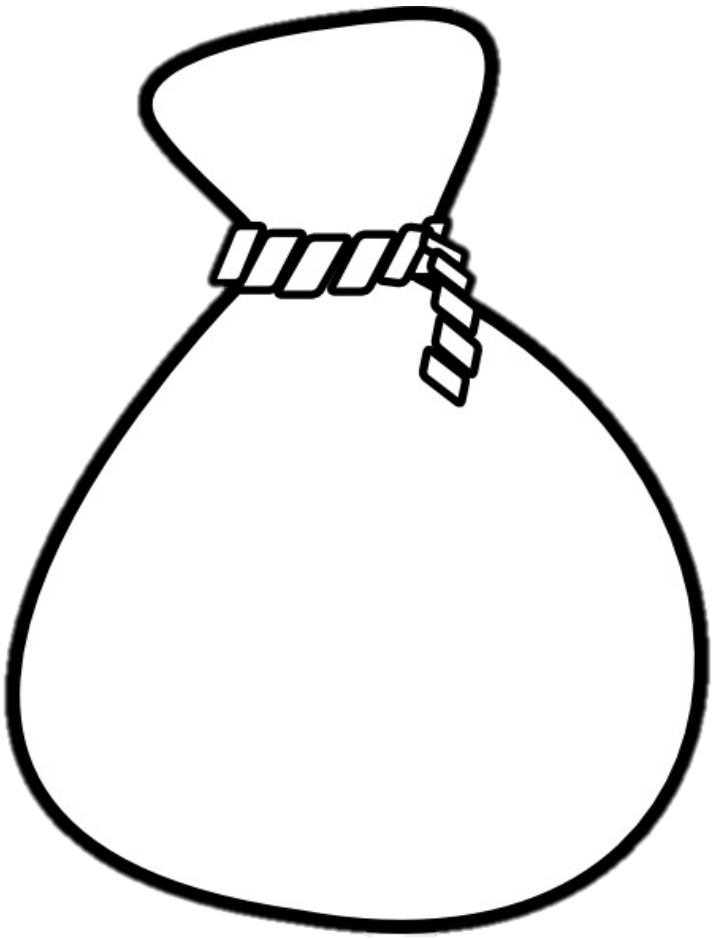

Comenzaremos a trabajar el número 19. Recuerda que en la bolsa debes dibujar 1 decena.

_____D +_____ U =_____

2.-

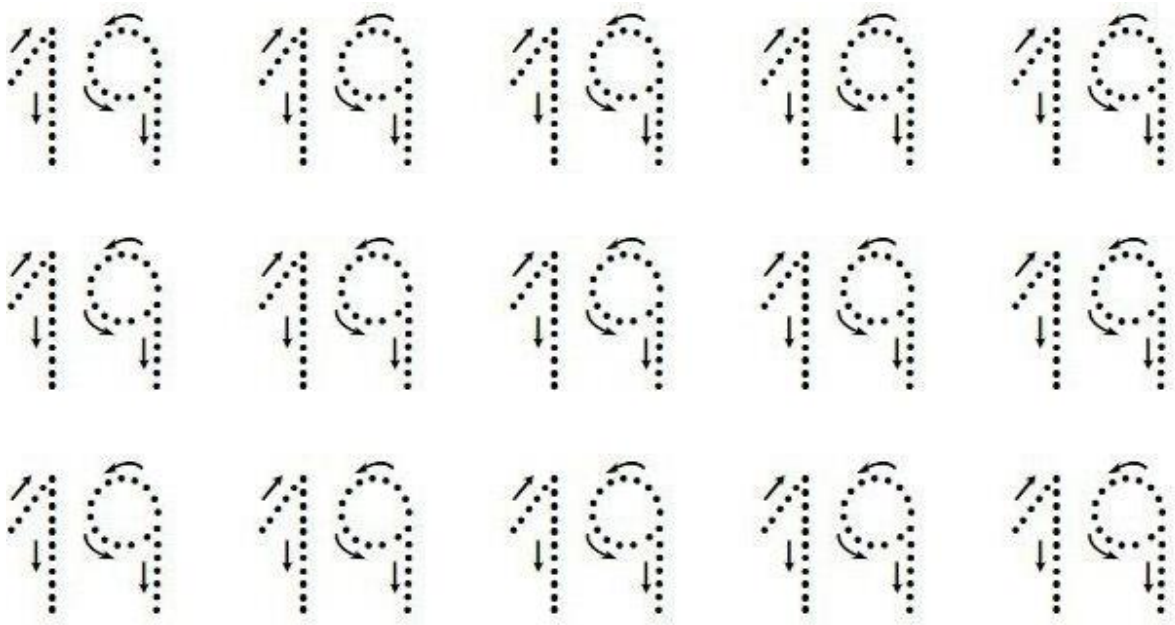

Con paciencia, escribe el número 19.

3.- Resuelve los siguientes problemas.

-Renata tiene 10 juguetes y regala 6. ¿Cuántos juguetes le quedan?

-Nicolás tiene 3 perros y 2 gatos. ¿Cuántas mascotas tiene en total?